Module impro 1

steven.criado@posteo.net
https://lomographicmusic.wordpress.com

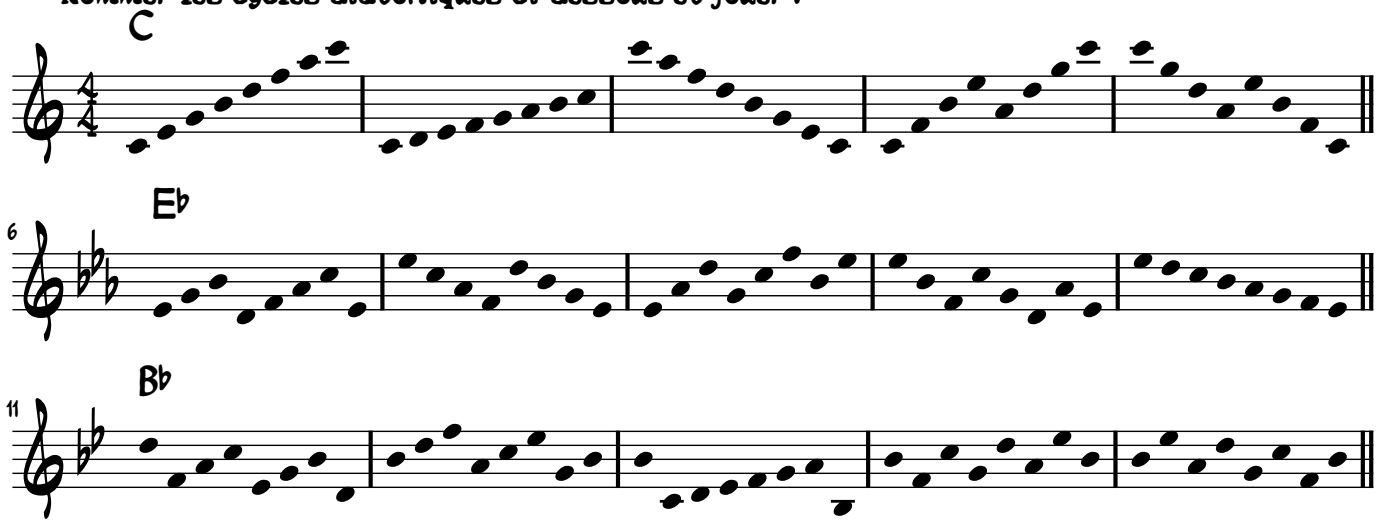

Nommer les cycles diatoniques ci-dessous et jouer :

Combien de touches noires dans chacun de ces intervalles ?

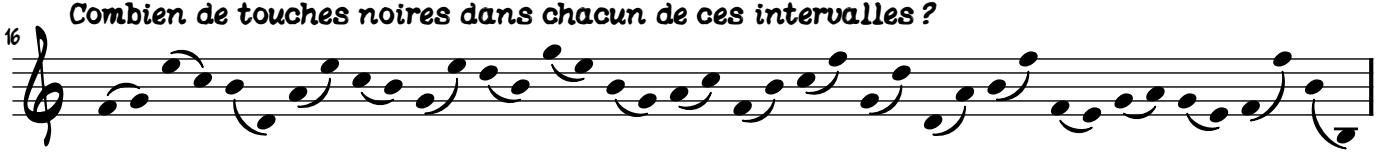

Chiffrer ces accords, pourquoi sont-ils présentés dans cet ordre ?

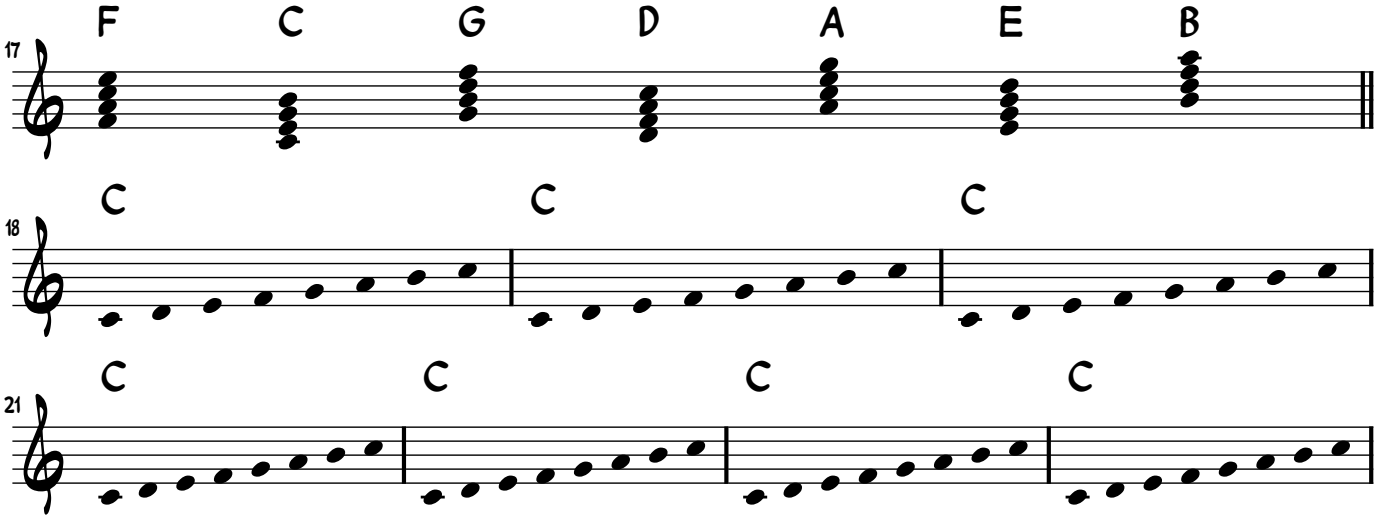

Noter ..... pour chacune de ces fondamentales :

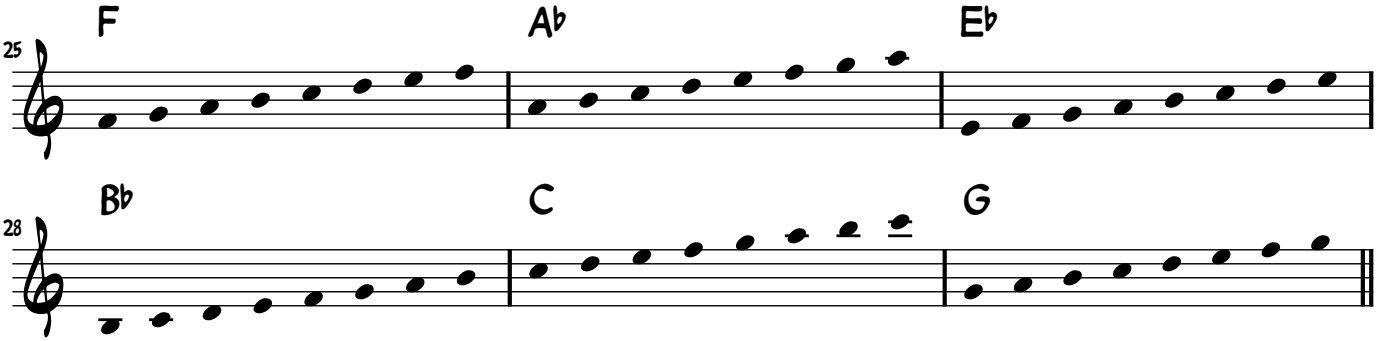

Noter ..... pour chacune de ces fondamentales :

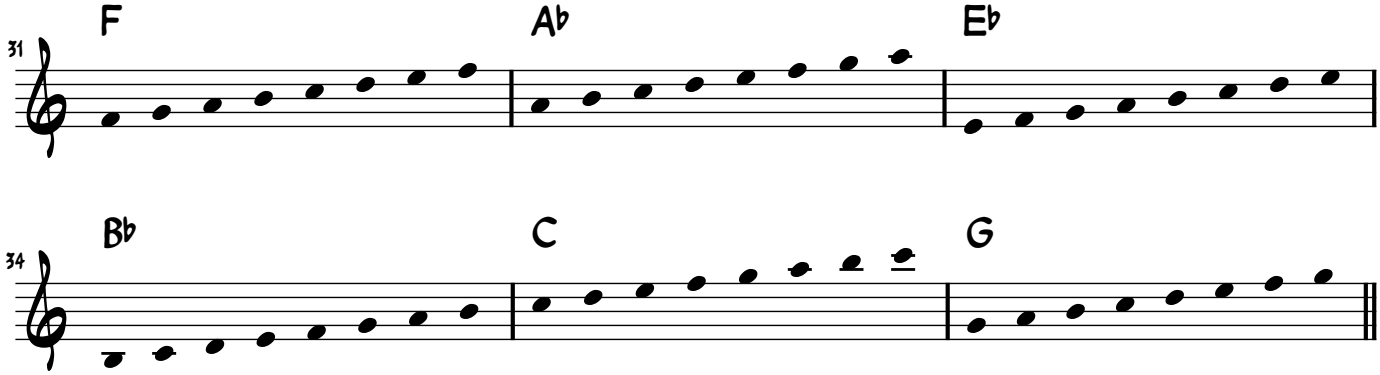

Noter ..... pour chacune de ces fondamentales :

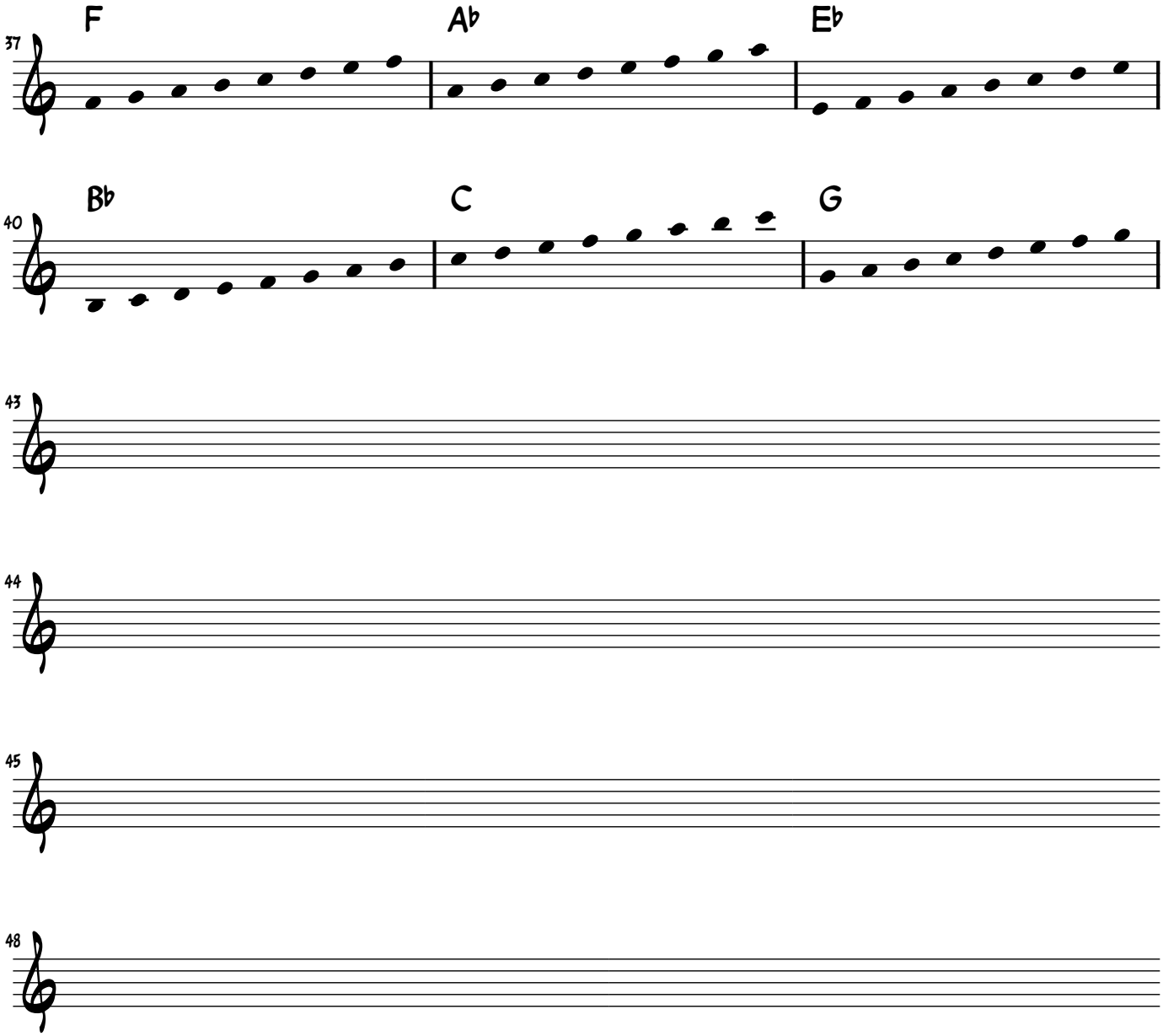